KOD UCZNIA

KONKURS MATEMATYCZNY

DLA UCZNIÓW GIMNAZJUM

III ETAP WOJEWÓDZKI

12 stycznia 2013

Ważne informacje:

1. Masz 120 minut na rozwiązanie wszystkich zadań.
2. Zapisuj szczegółowe obliczenia i komentarze do rozwiązań zadań prezentujące sposób twojego rozumowania. Nie korzystaj z kalkulatora.
3. Pisz długopisem lub piórem, nie używaj korektora. Jeżeli się pomylisz, przekreśl błąd i napisz ponownie. Wykonuj staranne rysunki, korzystając z przyborów geometrycznych.
4. Pisz czytelnie i zamieszczaj odpowiedzi w miejscu na to przeznaczonym. Pamiętaj, że zapisy w brudnopisie nie podlegają ocenie.

Życzymy powodzenia!!!

Maksymalna liczba punktów	**20**	**100%**
Uzyskana liczba punktów		**%**
Podpis osoby sprawdzającej		

Zadanie 1.

Uzasadnij, że dla dowolnej liczby całkowitej m liczba postaci $m^5 - m$ jest podzielna przez 30.

Zadanie 2.

Jeżeli długość i szerokość prostokąta *ABCD* zwiększymy o 10 cm, to jego pole zwiększy się o 600 cm^2. Oblicz, o ile zmniejszy się pole prostokąta *ABCD* jeżeli jego długość i szerokość zmniejszymy o 5 cm.

Zadanie 3.

W trójkącie ostrokątnym ABC poprowadzono wysokości AH_a oraz CH_c, gdzie H_a to spodek wysokości opuszczonej z wierzchołka A, a H_c to spodek wysokości opuszczonej z wierzchołka C. Uzasadnij, że środek boku AC należy do symetralnej odcinka H_aH_c.

Zadanie 4.

Wyznacz wszystkie liczby naturalne *n,* gdzie n jest liczbą ze zbioru $\{0, 1, 2, 3, ...\}$, spełniające równanie: $n \cdot 3^n - 3n = 6 - 2 \cdot 3^n$

Zadanie 5

W ostrosłupie trójkątnym *ABCS* wszystkie krawędzie boczne mają długość *a*. Podstawą tego ostrosłupa jest trójkąt prostokątny równoramienny *ABC* o przyprostokątnych długości *a,* punkt *S* jest jego wierzchołkiem. Oblicz objętość ostrosłupa *ABCS*.

BRUDNOPIS